AB: Formeln umstellen

Mathematik Flächen M 9

①

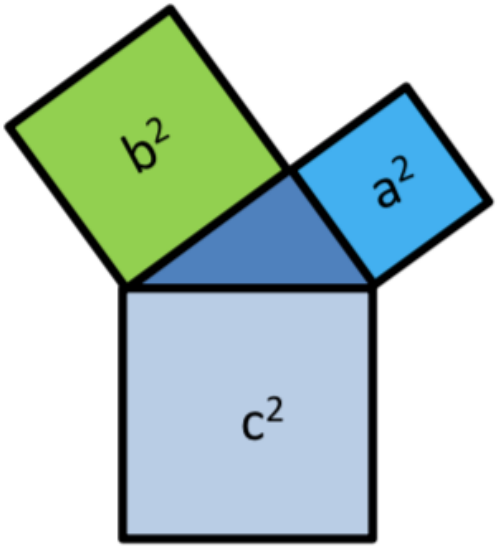

Stelle auf den Satz des Pythagoras so um, wie du es auf dem INFO-Blatt bereits gelernt hast. Stelle drei Formeln für die Berechnung der Hypotenuse und für die Berechnung der beiden Katheten auf.

Benennung der Seiten

Die Namen der Seiten müssen nicht immer nur a, b und c sein, sondern können jeden beliebigen Buchstaben haben.

Falls du das Thema noch nicht verstanden hat kannst du dir das INFO-Blatt noch einmal durchlesen

CC BY SA

②

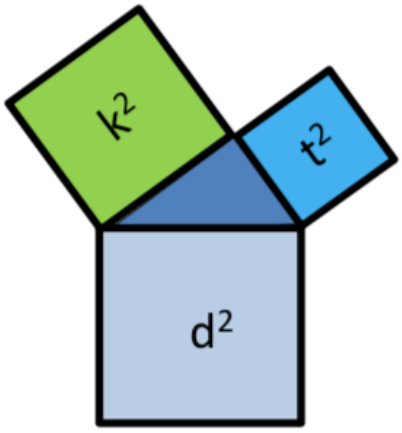

Stelle drei Formeln für die Berechnung der Hypotenuse und für die Berechnung der beiden Katheten auf.

③

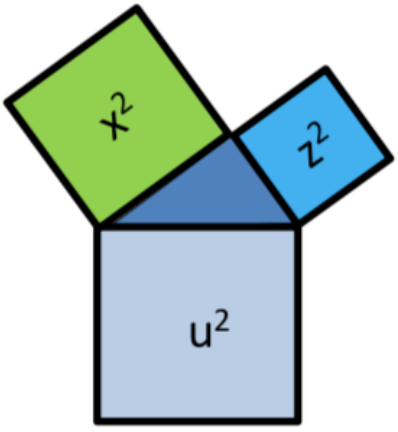

Stelle drei Formeln für die Berechnung der Hypotenuse und für die Berechnung der beiden Katheten auf.

④

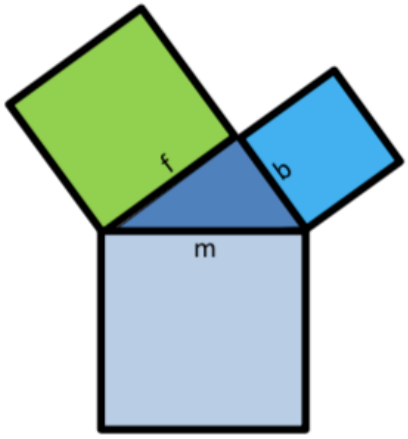

Stelle drei Formeln für die Berechnung der Hypotenuse und für die Berechnung der beiden Katheten auf.

CC BY SA