AB: Grundaufgaben Pythagoras

Mathematik Flächen R 9

①

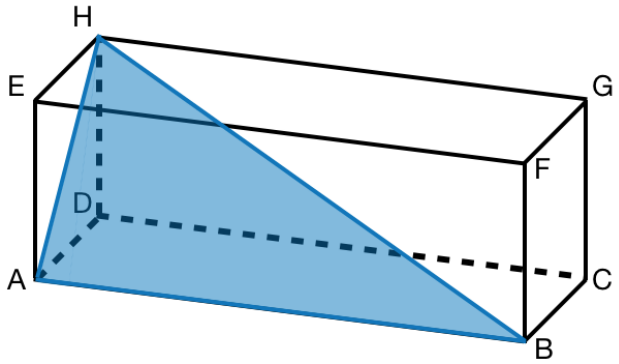

Beschrifte die Flächendiagonale und die Raumdiagonale.

②

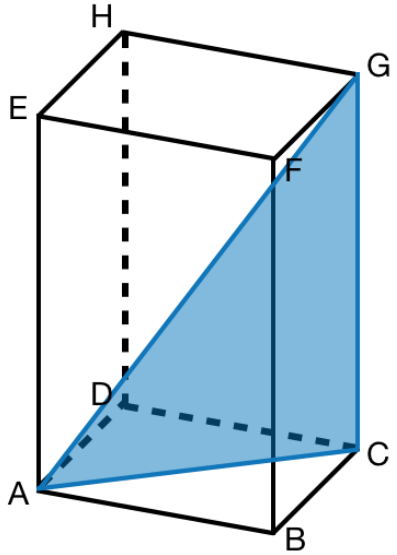

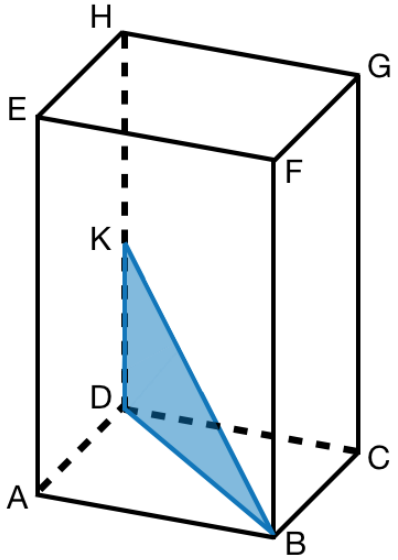

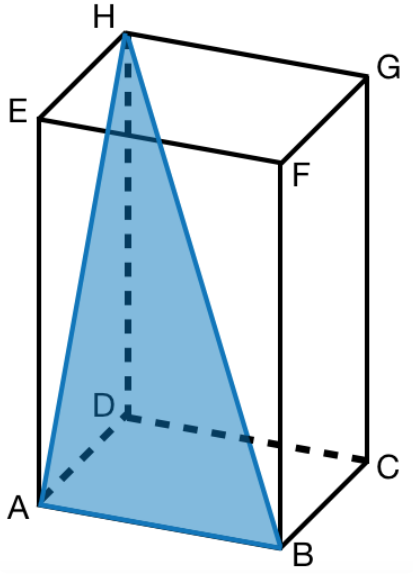

In jedem Quader liegen verschiedene Dreiecke. Zeichne bei den entstandenen Dreiecken rechte Winkel ein, die für die Berechnung von Strecken nötig wären.

③

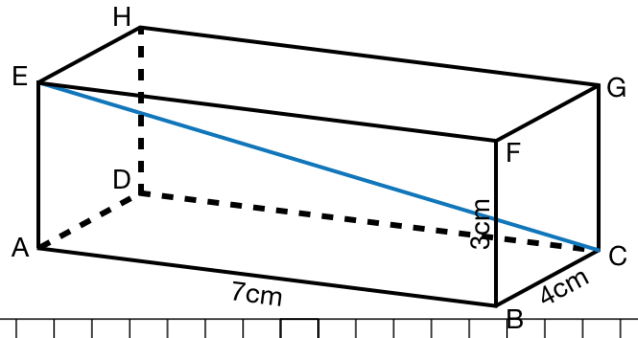

Berechne die Raumdiagonale dieses Quaders.

④ Berechne die Flächen-/ und Raumdiagonale folgender Körper. Fertige dazu eine Schrägbildskizze an.

a) Quader mit den Maßen: l= 8cm, b= 4cm, h= 2cm
b) Würfel mit der Kantenlänge a= 3cm