Rechnen

Kasimir und Frippe haben Bohnen gepflanzt.
Jeder Punkt ist eine Bohne.
Zähle die Punkte und schreibe sie auf.

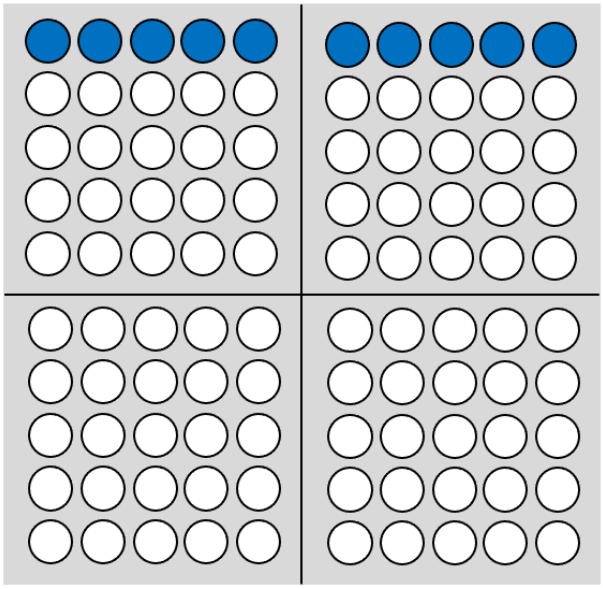

Es sind _____ Punk-

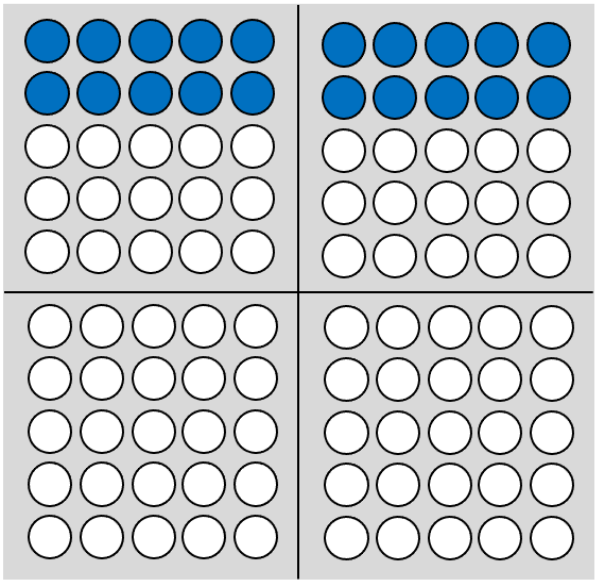

Es sind _____ Punk-

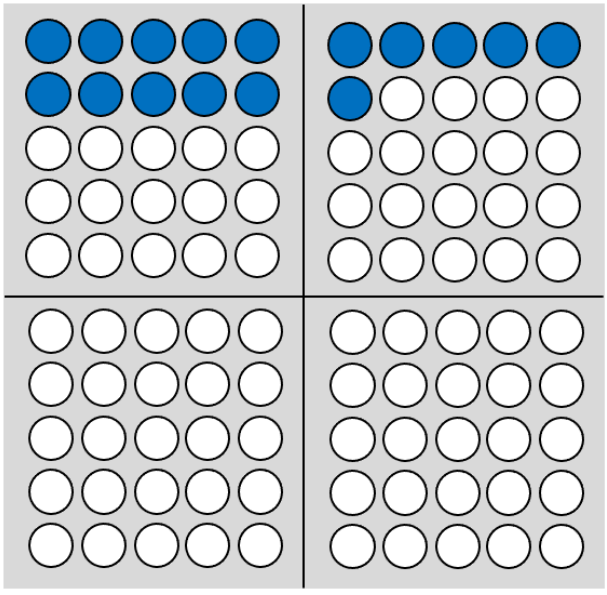

Es sind _____ Punk-

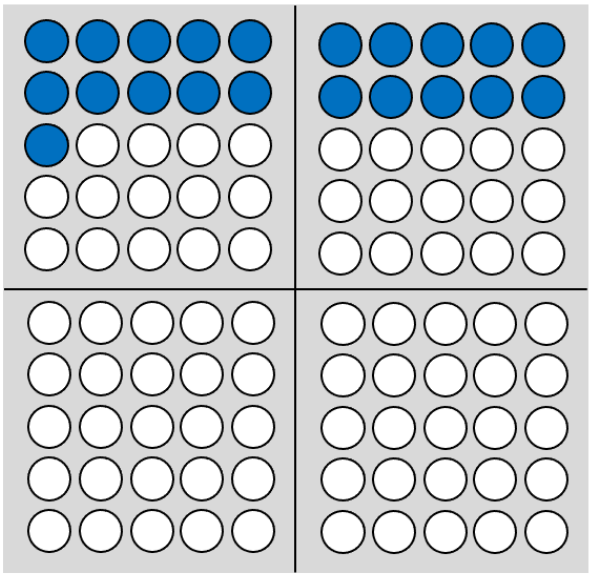

Es sind _____ Punk-

CC BY SA

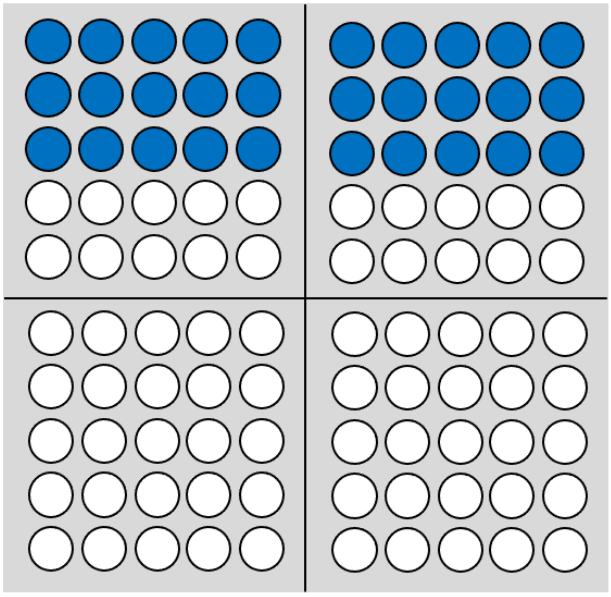

Es sind _____ Punkte.

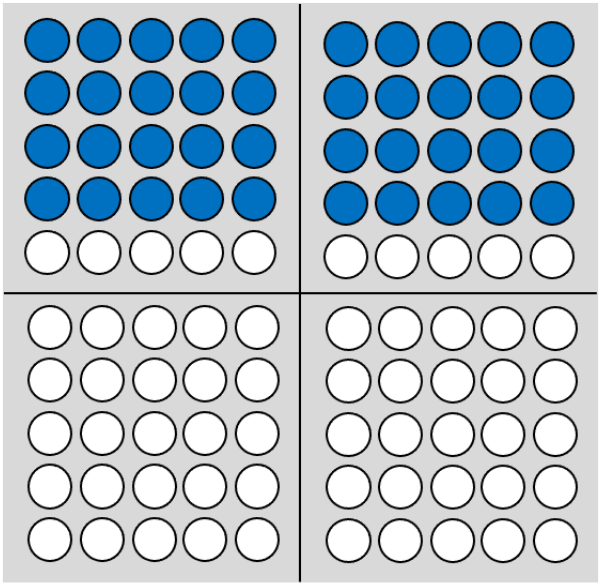

Es sind _____ Punkte.

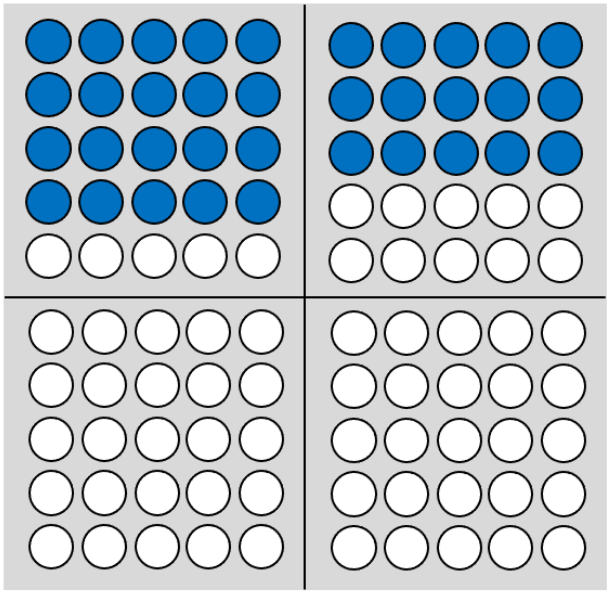

Es sind _____ Punkte.

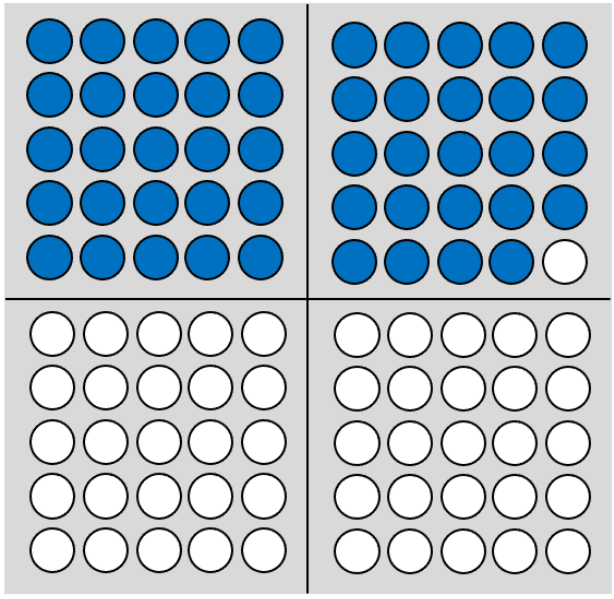

Es sind _____ Punkte.

CC BY SA