AB: Rechnen mit Cent

Mathematik Größen R

Schreibe erst die Rechnung und dann die Lösung auf.

①

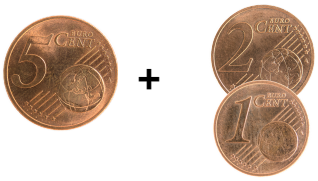

= _____

②

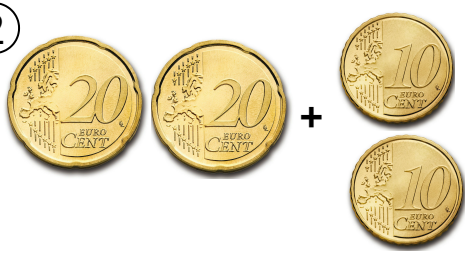

= _____

③

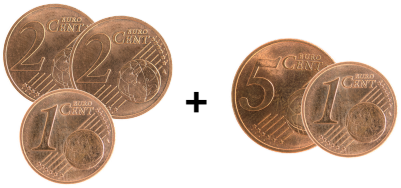

= _____

④

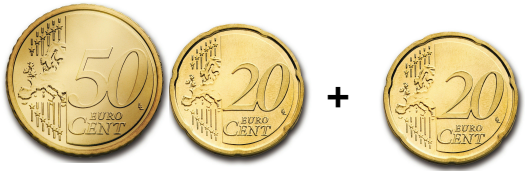

= _____

⑤

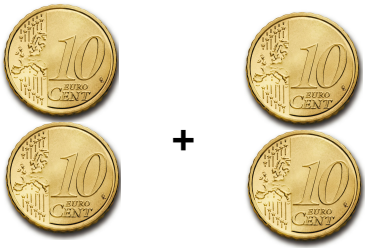

= _____

CC BY SA

AB: Rechnen mit Cent

Mathematik Größen R

Schreibe erst die Rechnung und dann die Lösung auf.

①

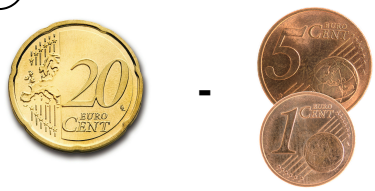

= _____

②

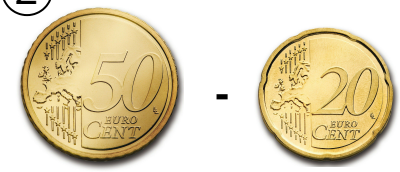

= _____

③

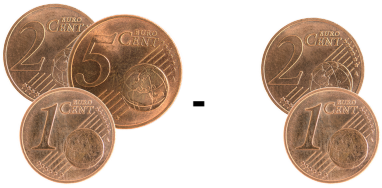

= _____

④

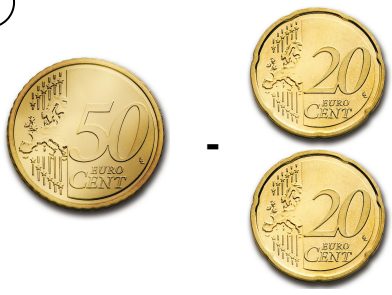

= _____

⑤

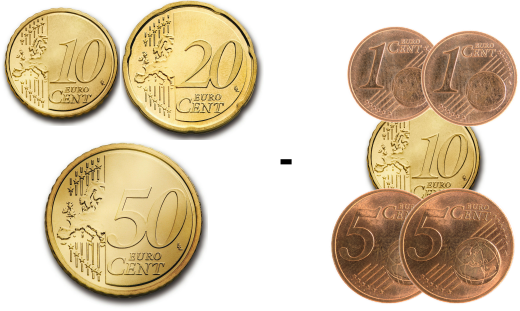

= _____

AB: Rechnen mit Cent

Mathematik Größen R

Schreibe erst die Rechnung und dann die Lösung auf.

①

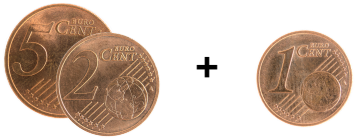

+ = _____

②

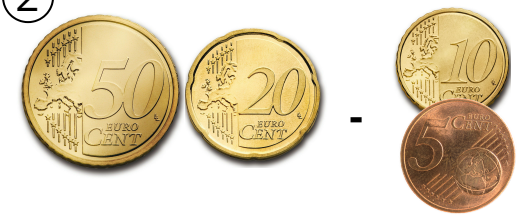

- = _____

③

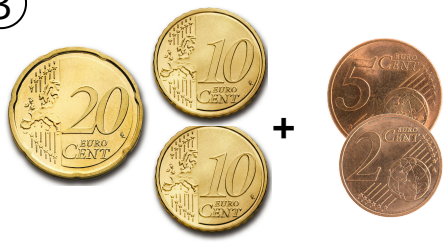

+ = _____

④

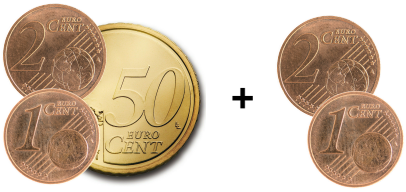

+ = _____

⑤

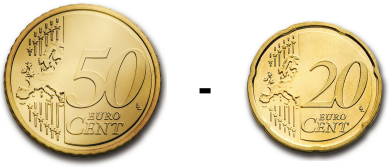

- = _____