eine Gerade zeichnen

Mathematik Raum und Form M 5

Geraden zeichnen

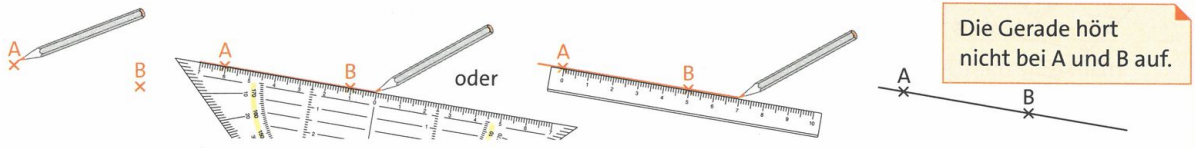

So zeichnet man eine **Gerade durch A und B**:

① Punkte A und B markieren

② Lineal oder Geodreieck an A und B anlegen und eine Linie zeichnen

③ Es gibt **keinen** Anfangspunkt und **keinen** Endpunkt.

①

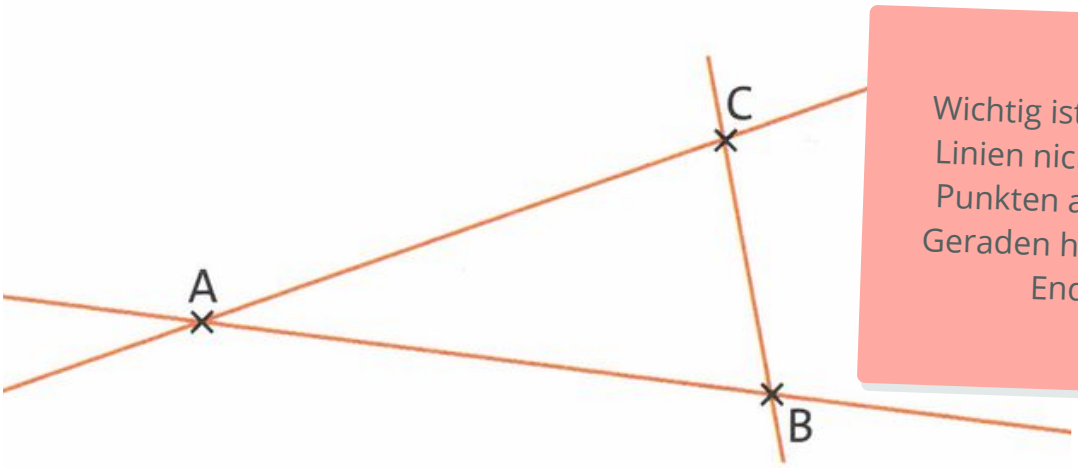

Zeichne drei Punkte A, B und C. **Verbinde** die Punkte durch Geraden.

So sollte deine Zeichnung ungefähr ausehen.

Wichtig ist, dass die Linien nicht an den Punkten aufhören. Geraden haben kein Ende!