AB: Schrägbilder zeichnen

Mathematik Körper 6

① Zeichne das Schrägbild des Würfels mit einer Kantenlänge von

a) 3 cm b) 6 cm c) 7 cm

② Zeichne das Schrägbild des Quaders

a) 8 cm; 4 cm; 2 cm b) 9 cm; 6 cm; 3 cm

Lizenzhinweise: https://editor.mnweg.org/turmbergschule-weingarten-gemeinschaftsschule/dokument/schraegbilder-ze
CC BY SA

③

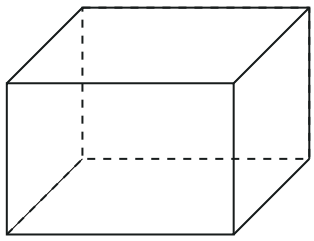

Entnimm dem Schrägbild die Maße des Quaders. Welche Kantenlänge hat der Quader in Wirklichkeit?

Quader

④

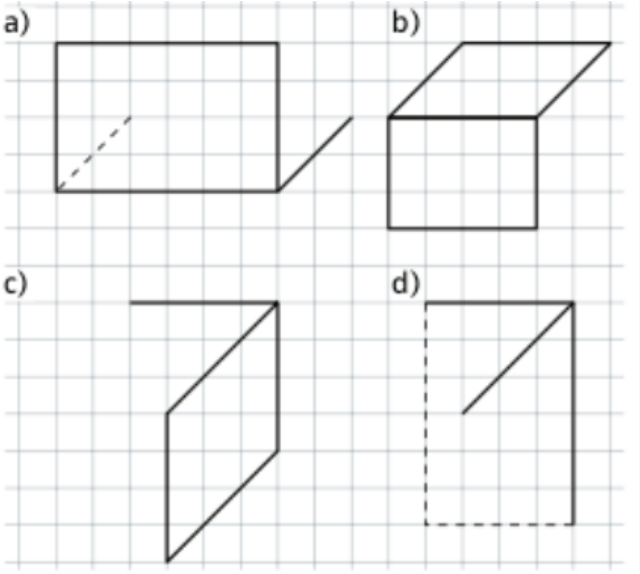

Ergänze in deinem Heft zum Schrägbild eines Quaders.

⑤

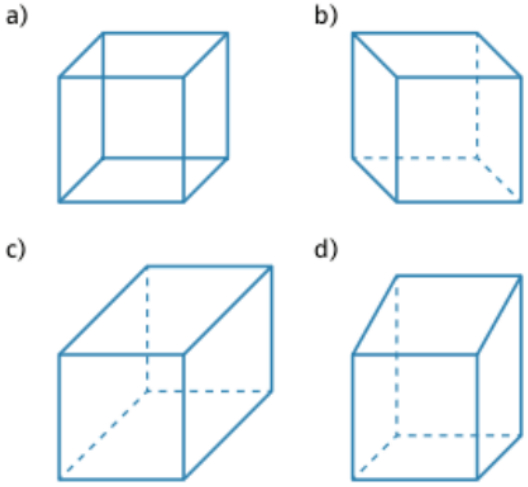

In den Schrägbildern haben sich Fehler eingeschlichen. **Beschreibe die Fehler**.

Lizenzhinweise: https://editor.mnweg.org/turmbergschule-weingarten-gemeinschaftsschule/dokument/schraegbilder-ze

⑥

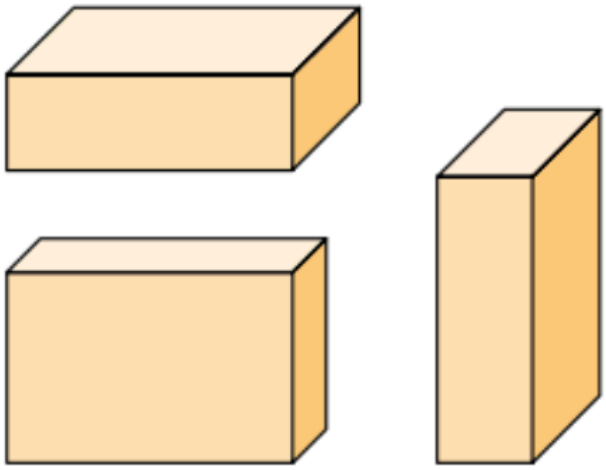

Hugo behauptet, dass drei unterschiedliche Quader abgebildet sind.
Hat Hugo recht? Begründe.

⑦ Zeichne ein Koordinatensystem.

a) Die Punkte $A\,(3 \mid 2)\,;B\,(7 \mid 2)\,;C\,(10 \mid 5)$ und $G\,(10 \mid 10)$ sind Eckpunkte eines Quaders.
b) Verbinde die Punkte A; B; C und G der Reihe nach.
c) Ergänze die Zeichnung zu einem Schrägbild eines Quaders
d) Gib die Koordinaten aller Eckpunkte des Quaders an.

Lizenzhinweise: https://editor.mnweg.org/turmbergschule-weingarten-gemeinschaftsschule/dokument/schraegbilder-ze

⑧

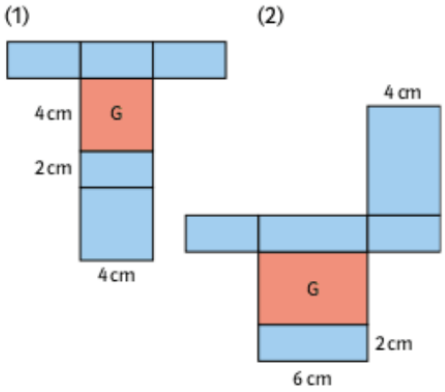

Entnimm dem Quadernetz die Maße für die Kantenlänge des Quaders.

a) Skizziere das Schrägbild des Quaders mit der Grundfläche G.
b) Zeichne das Schrägbild des Quaders.

Lizenzhinweise: https://editor.mnweg.org/turmbergschule-weingarten-gemeinschaftsschule/dokument/schraegbilder-ze

⑨

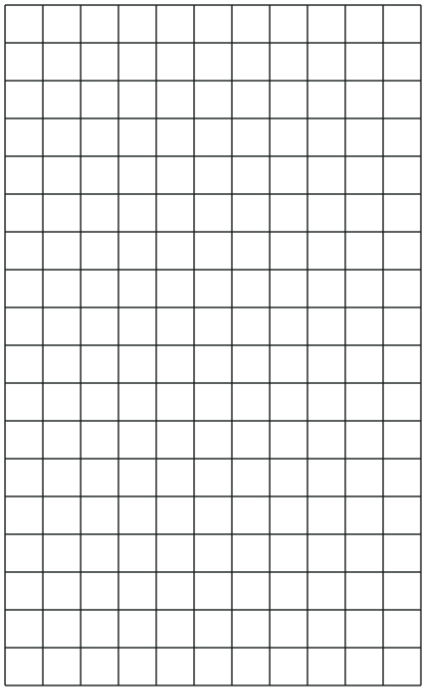

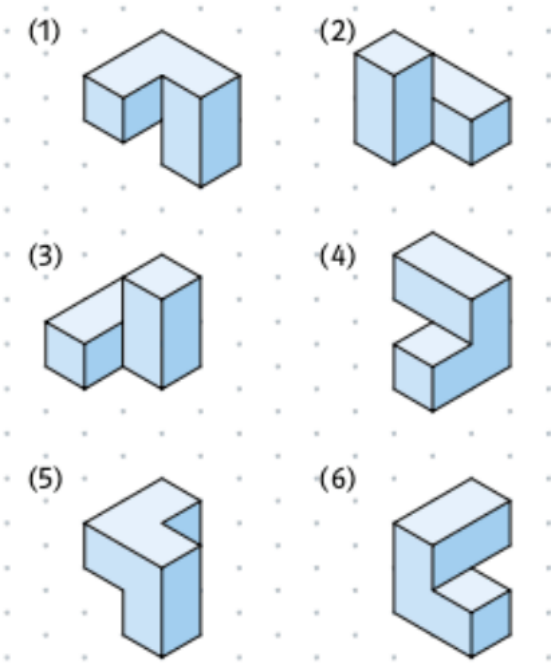

Hier sind sechs Würfelgebäude auf Punktpapier dargestellt. Welche Schrägbilder stellen das selbe Würfelgebäude dar?